Βρες ποια τροφή βρίσκεται στα κουτάκια που σου ζητάνε παρακάτω:

	Α	Β	Γ	Δ	Ε
1			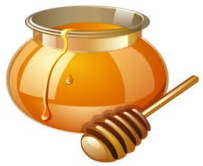		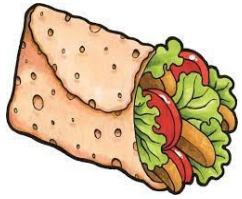
2	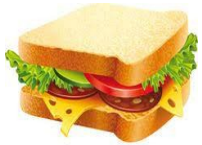				
3		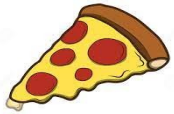			
4	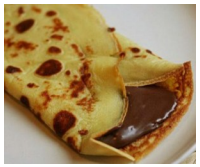			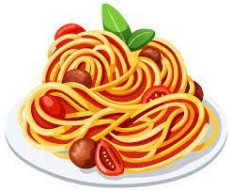	
5			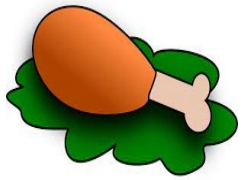		

1 Γ __ __ __ __

1 Ε __ __ __ __ __

2 Α __ __ __ __

3 Β __ __ __ __ __

4 Α __ __ __ __ __

4 Δ __ __ __ __ __ __ __ __ __

5 Γ __ __ __ __ __ __ __ __ __