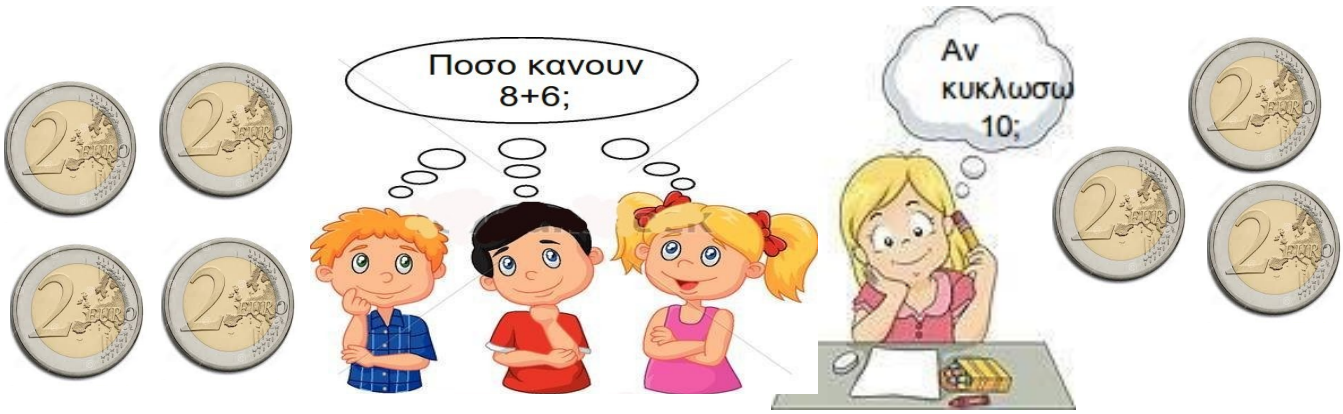

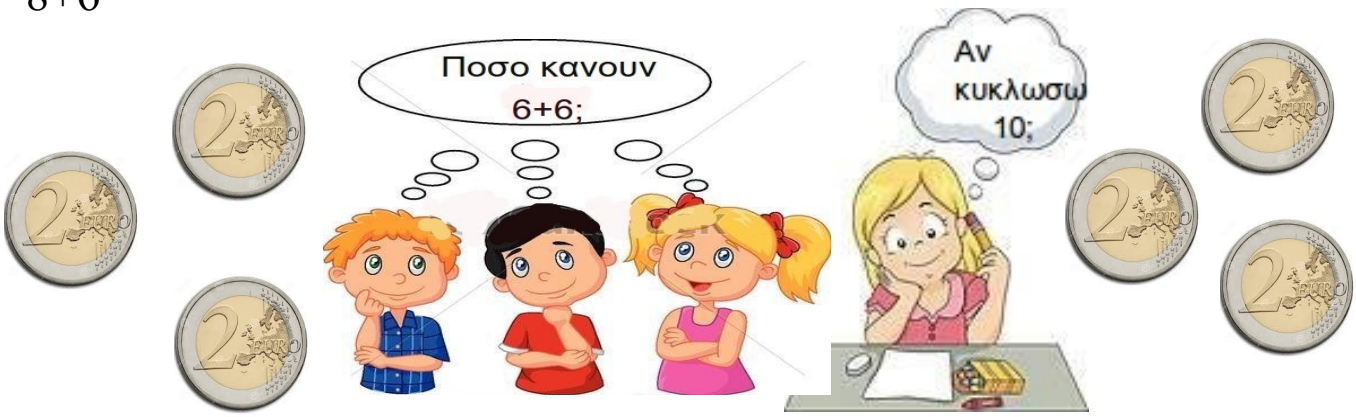

Ποσο κανουν
8+6;
Αν
κυκλωσω
10;

8+6=

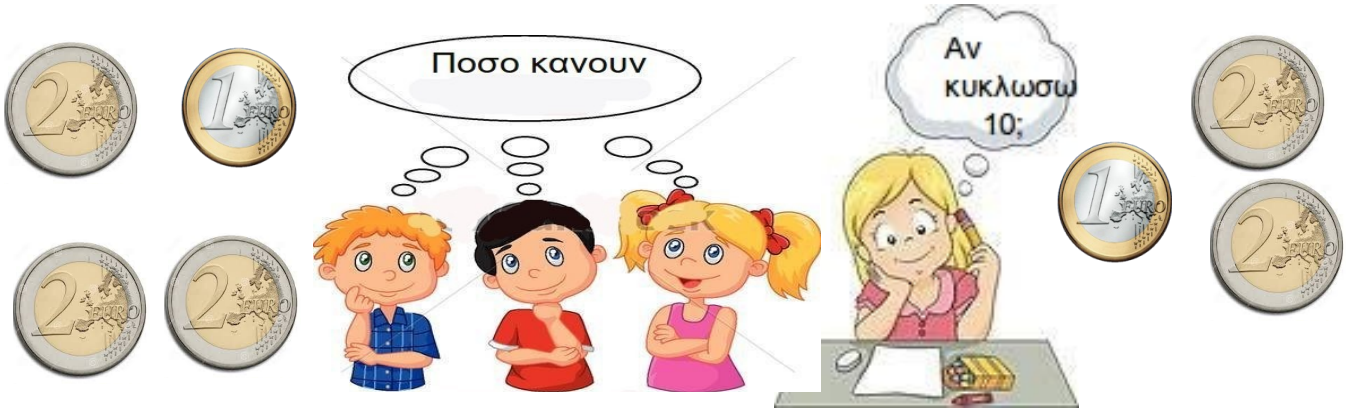

Ποσο κανουν
6+6;
Αν
κυκλωσω
10;

6+6=

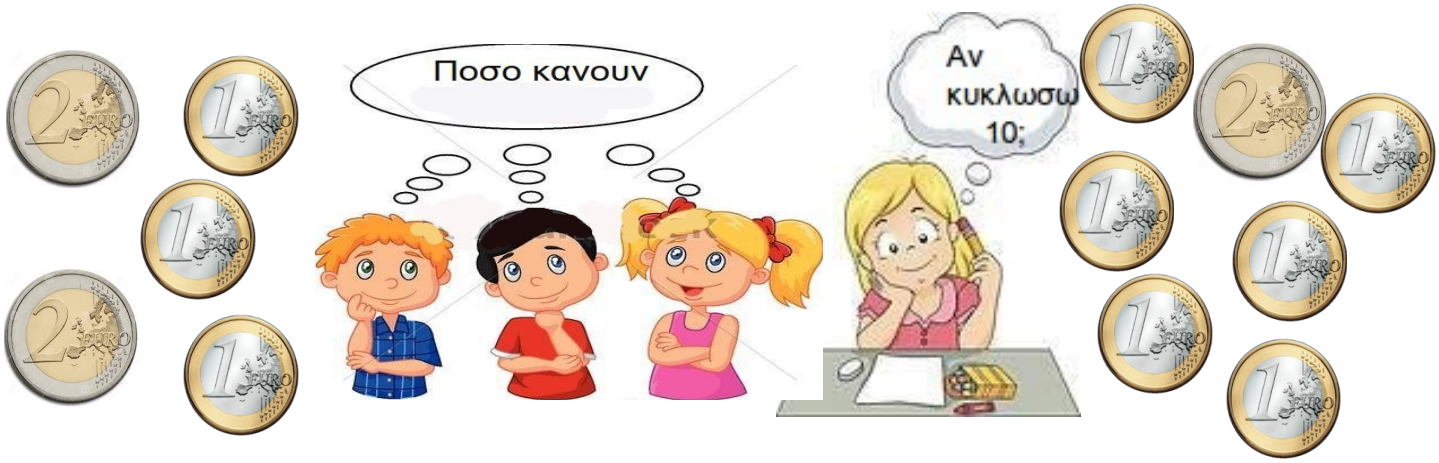

Ποσο κανουν
Αν
κυκλωσω
10;

___ + ____ =

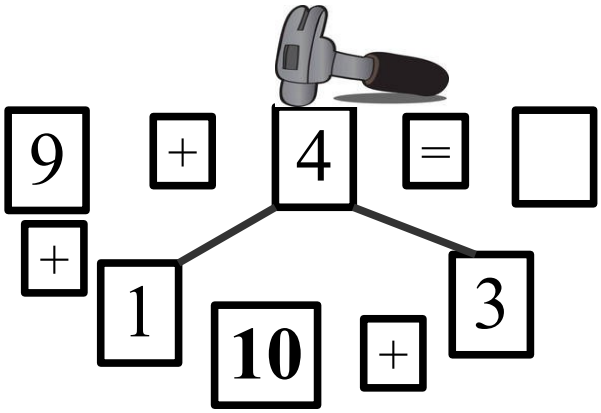

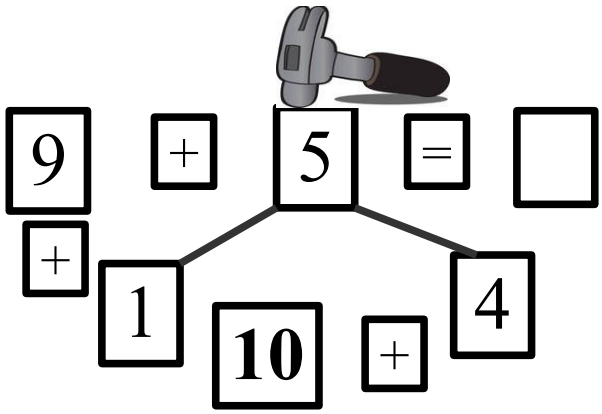

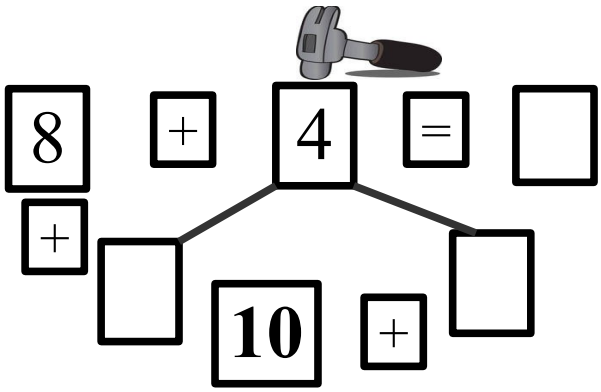

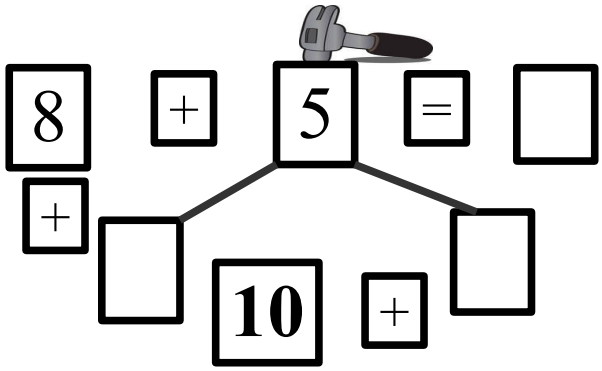

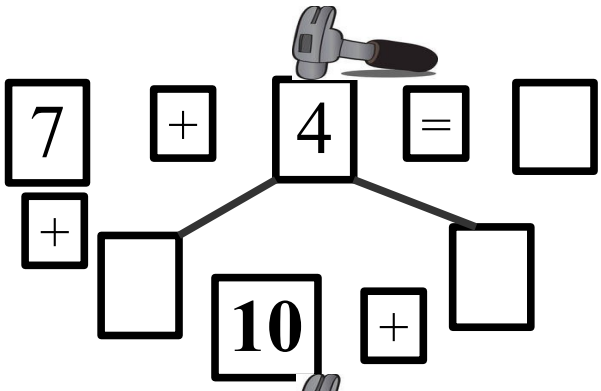

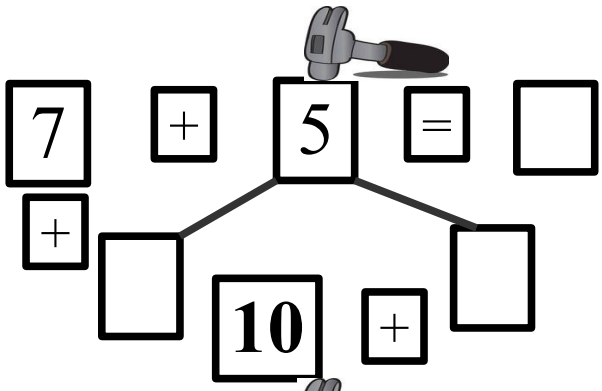

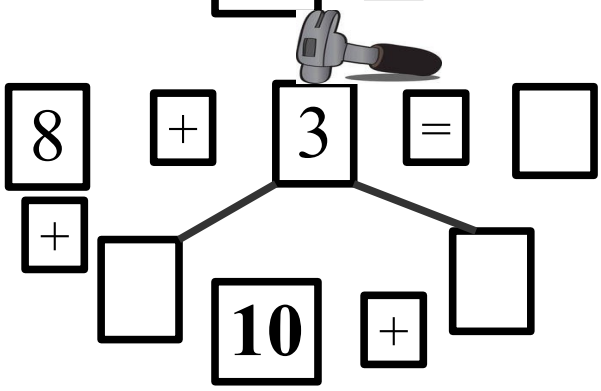

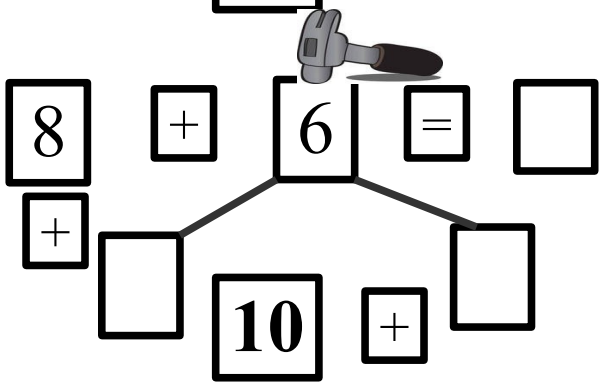

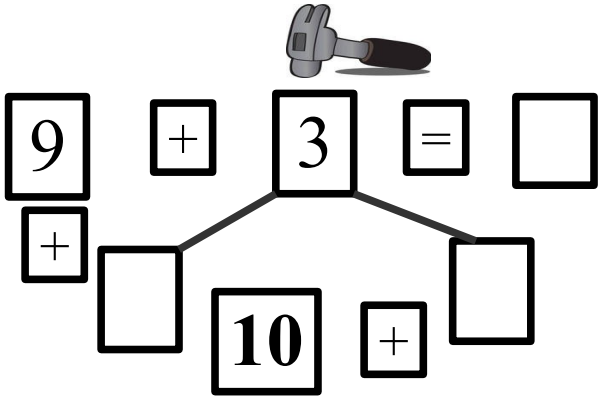

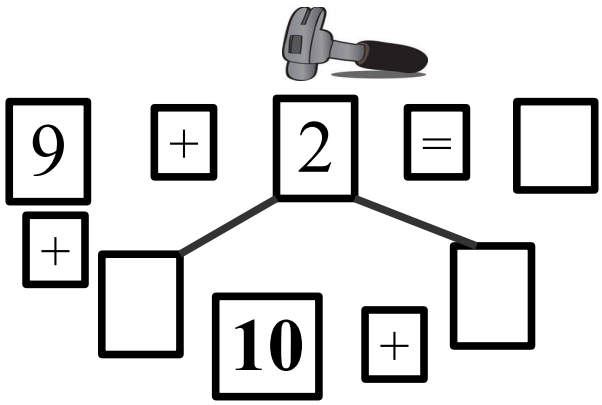

Ποσο κανουν
Αν
κυκλωσω
10;

___ + ____ =

Όνομα:_____ Επίθετο:_____